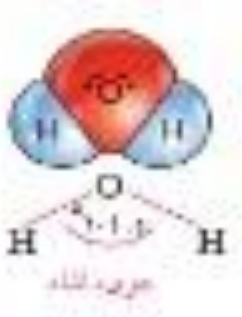

برعاية معالى وزير التربية والتعليم
السيد الاستاذ / محمد عبد اللطيف

وتوجيهات مساعد الوزير لشئون المناهج التعليمية و
المشرف على الادارة المركزية لتطوير المناهج

د/ اكرم حسن

اداءات وتقييمات
الصف الثاني الاعدادى

لجنة الاعداد

ادارة تنمية مادة العلوم وتوجيه علوم الاسكندرية

المراجعة

خبراء ادارة تنمية مادة العلوم

اشراف علمى

مستشار العلوم

د/ عزيزه رجب خليفة

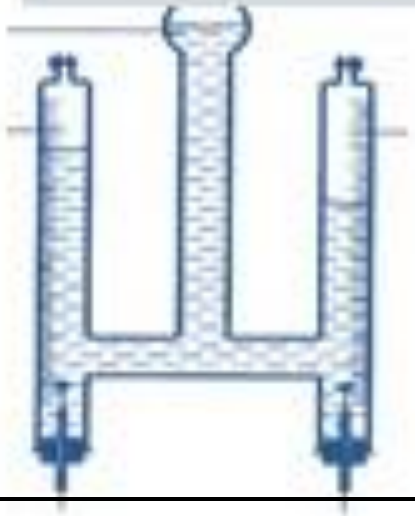

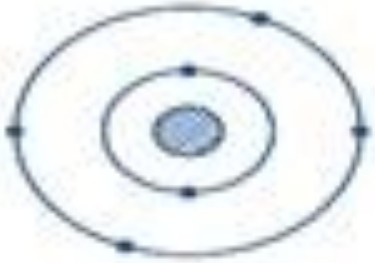

المادة : علوم
الصف الثاني الاعدادى
الدرس : الحركة الاهتزازية

ورقة عمل الحصة المدرسية

اختر الاجابة الصحيحة:

١- تردد جسم مهتز يصنع ٦٠٠ اهتزازة كاملة في ١٠ ثواني= .....هرتز .

(٦٠ – ١٠٠ - ٦ – ٦٠٠٠)

٢- حاصل ضرب التردد X الزمن الدوري ١

(أقل من – أكبر من – يساوي – لا يساوي)

٣- من أمثلة الحركة الأهتزازية كل ما يأتي ما عدا.....

(البندول البسيط – الشوكة الرنانة – السلك الحلزوني- النحلة الدوارة)

٤- الزمن الدورى لجسم تردده ١٠٠٠ هرتز ..... ثانية

(١ - ١٠٠ – ٠,١٠٠ - ٠,٠٠١)

٥- سعة الأهتزازة = ... من قيمة الأهتزازة الكاملة

(٠,٢٥ - ٠,٢ - ٤ - ٠,٧٥)

أكتب المصطلح العلمي الدال علي :

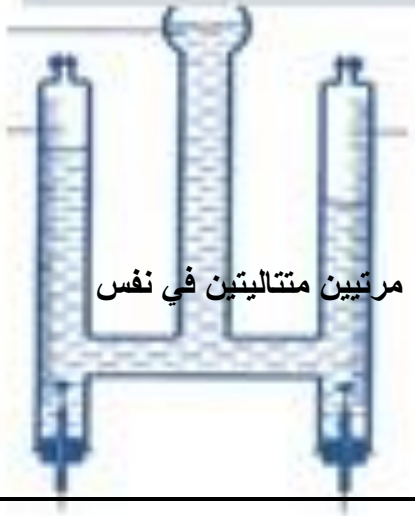

١- حركة دورية يصنعها الجسم المهتز علي جانبي موضع سكونه

٢- أقصى ازاحة للجسم المهتز بعيدا عن موضع سكونه

٣-

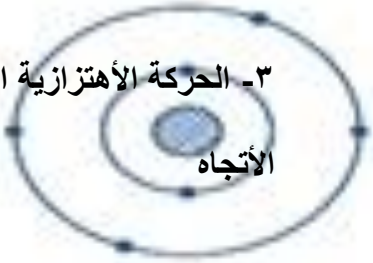

الحركة الأهتزازية التي يصنعها الجسم المهتز عندما يمر بنقطة ما مرتيين متتاليتين في نفس الأتجاه

٤- الزمن الذي يستغرقه الجسم المهتز لعمل اهتزازة كاملة

٥-

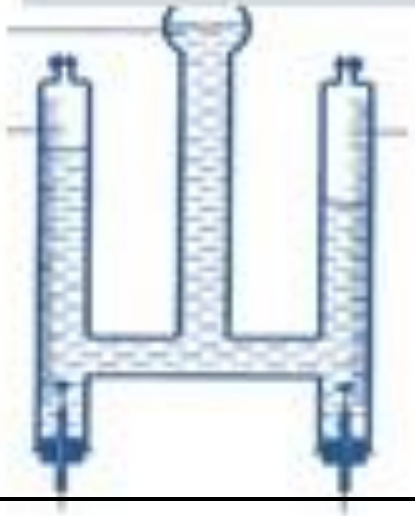

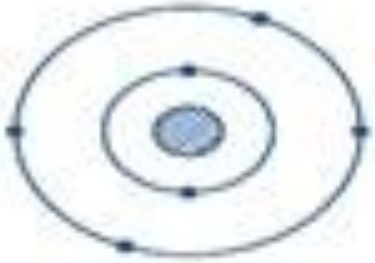

عدد الأهتزازات الكاملة في الثانية الواحدة